Nombre: ..... Curso: .....

1

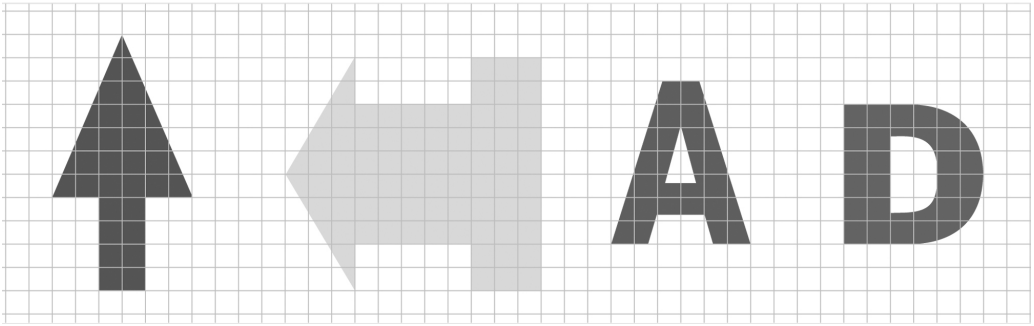

Dibuja un eje de simetría para cada figura.

2

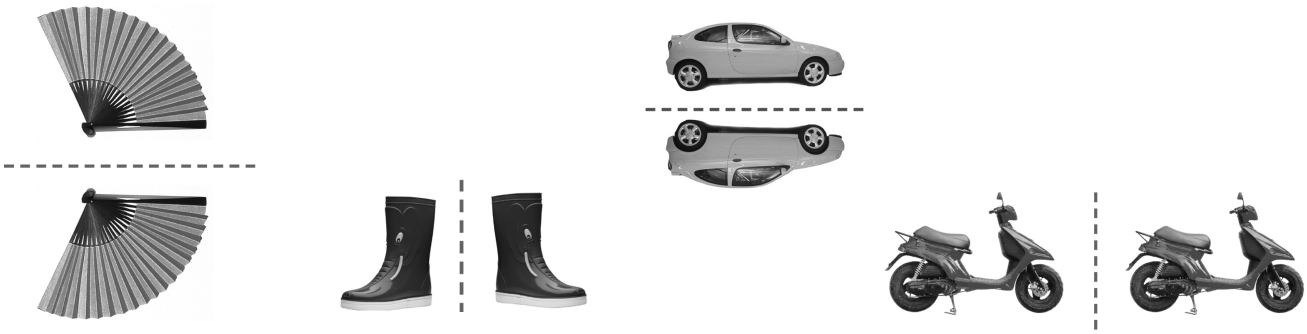

Señala las parejas de figuras que son simétricas:

3

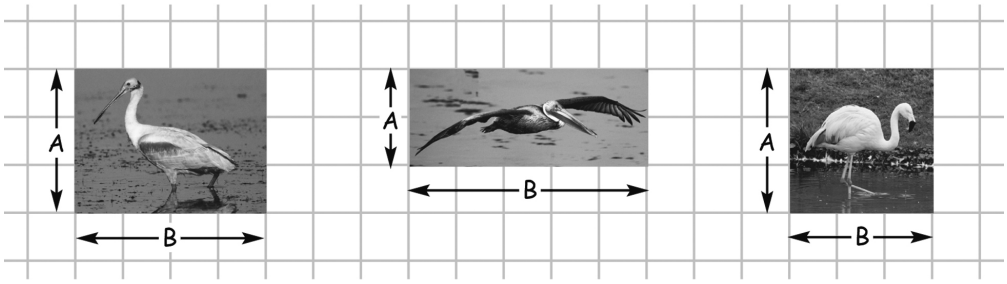

Los cuadrados de esta cuadrícula miden 1 cm de lado. Calcula el área de estas fotografías:

4 Dibuja un triángulo rectángulo que tiene 8 cm de base y 5 cm de altura. Calcula su área.

Nombre: ..... Curso: .....

1

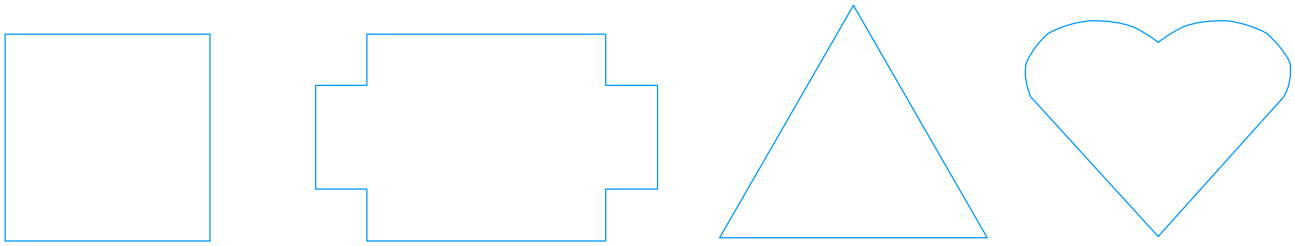

Dibuja los ejes de simetría de cada figura:

2

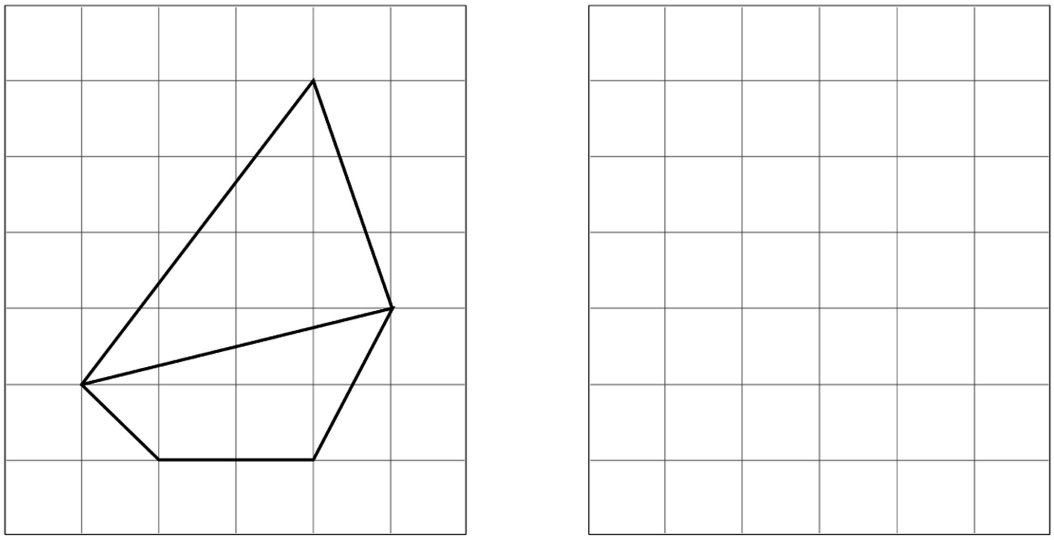

Dibuja en la cuadrícula de la derecha un barco simétrico al que hay en la cuadrícula izquierda:

3

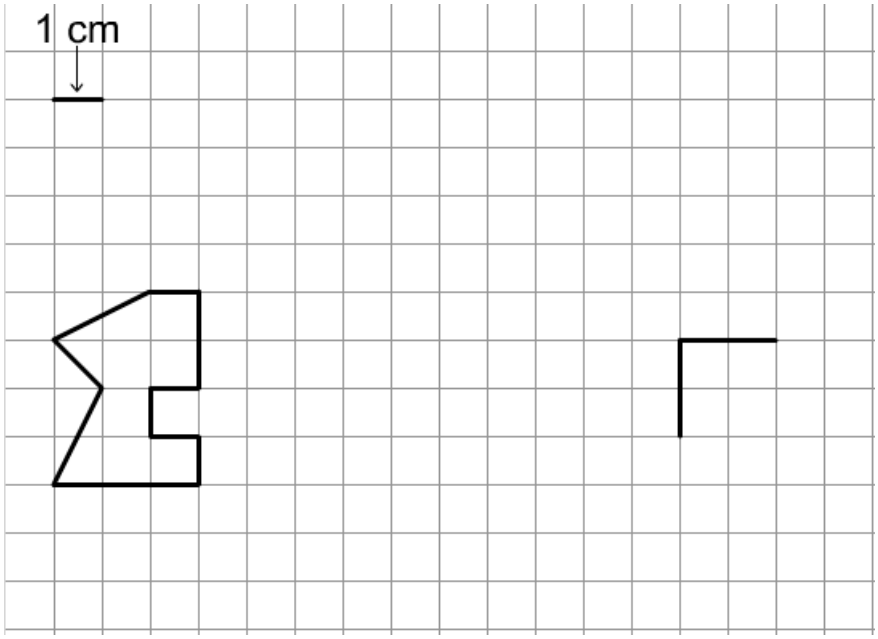

Completa la figura de la derecha para que sea semejante a la de la izquierda. Después calcula el área de las dos.